Diferencias

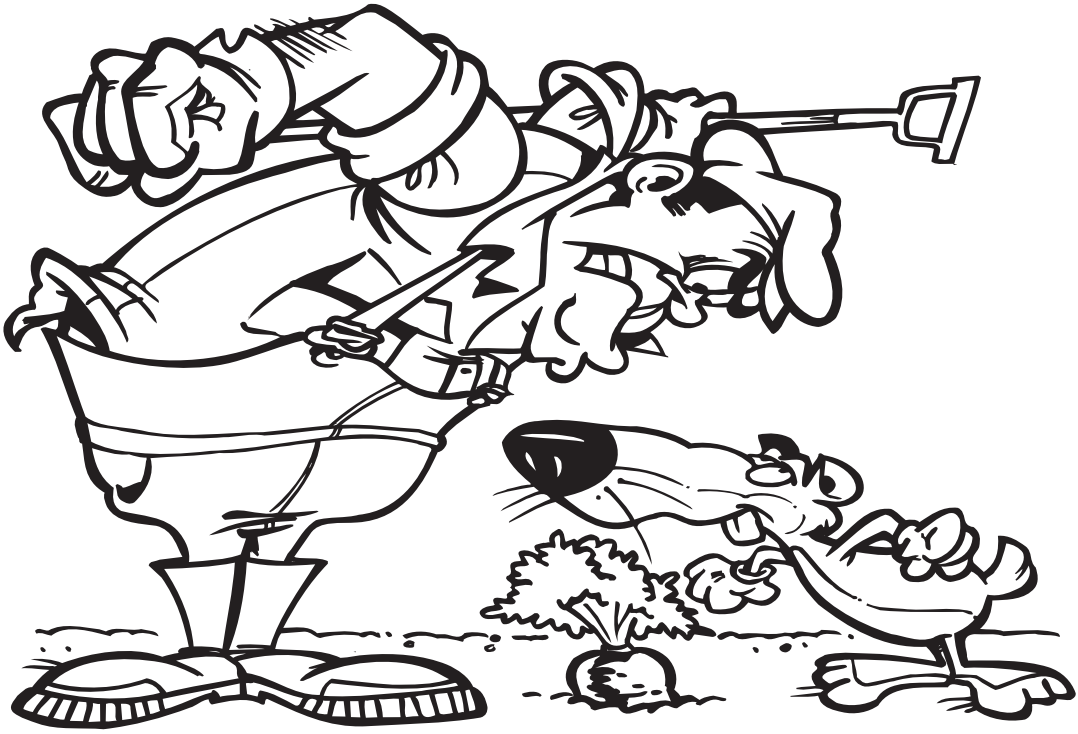

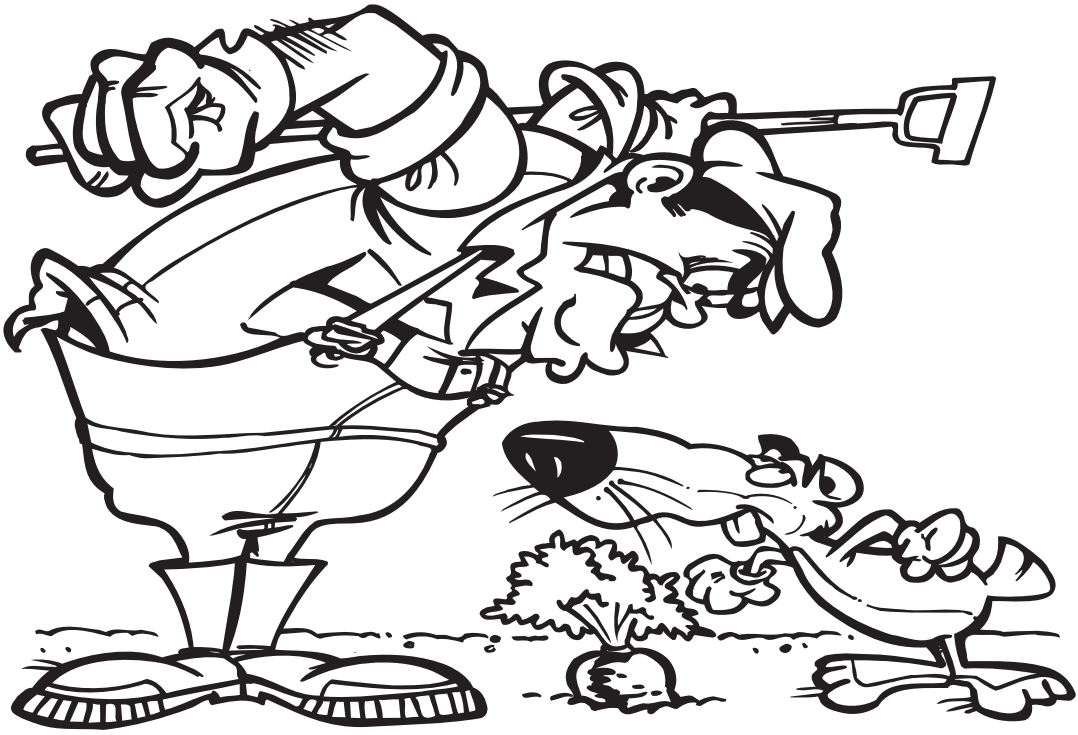

Encuentra las siete diferencias que existen entre los dos dibujos.

Coordenadas

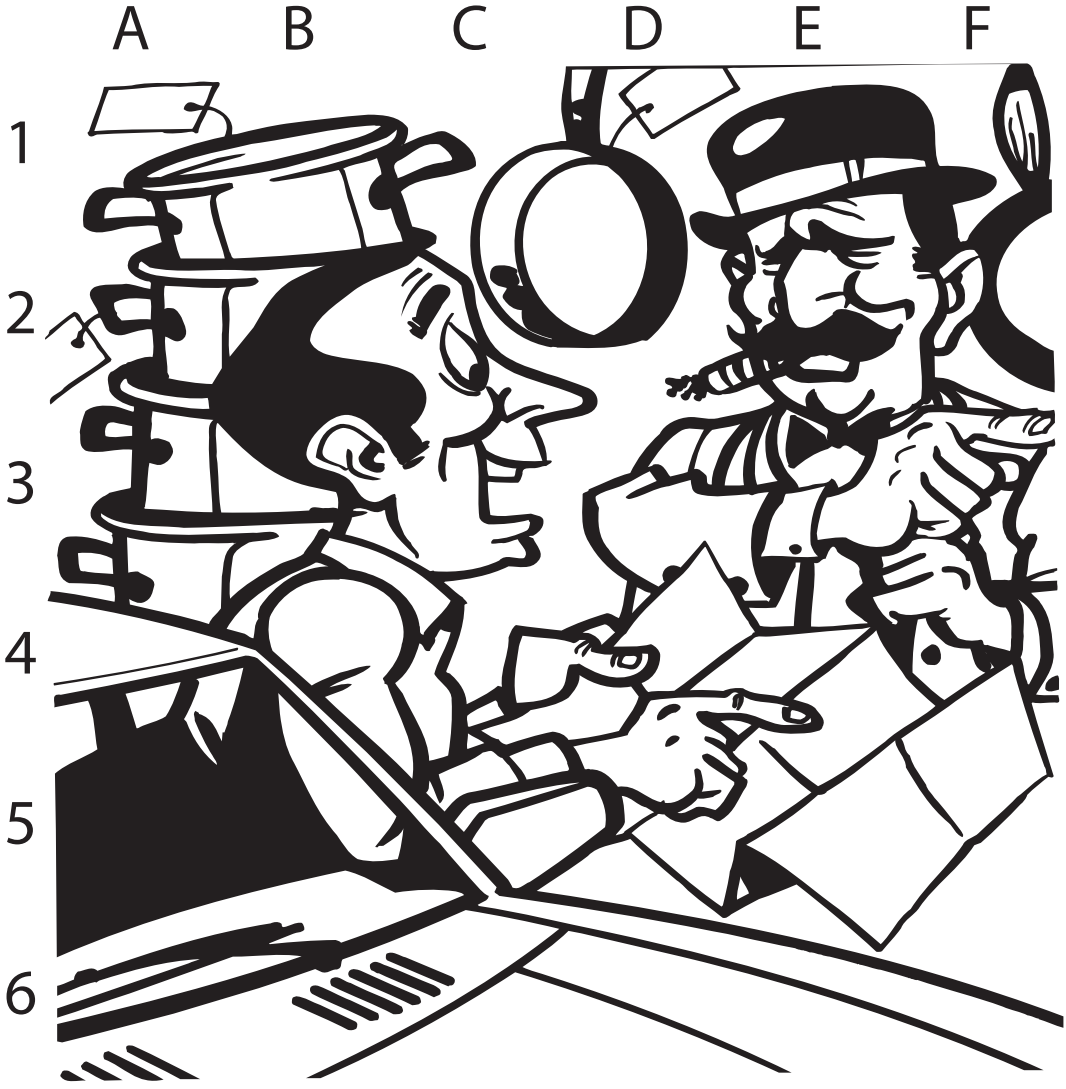

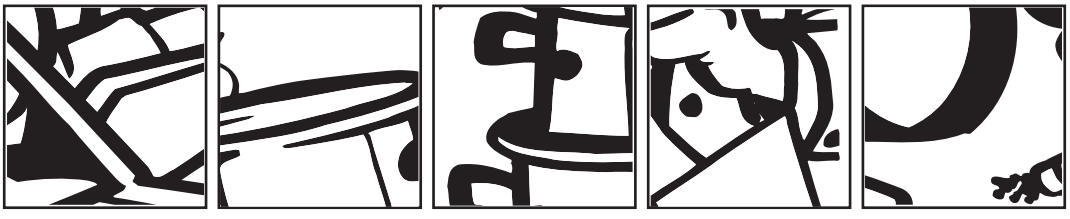

Estos cinco detalles han sido obtenidos del dibujo. ¿A qué coordenadas corresponden?

Rompecabezas

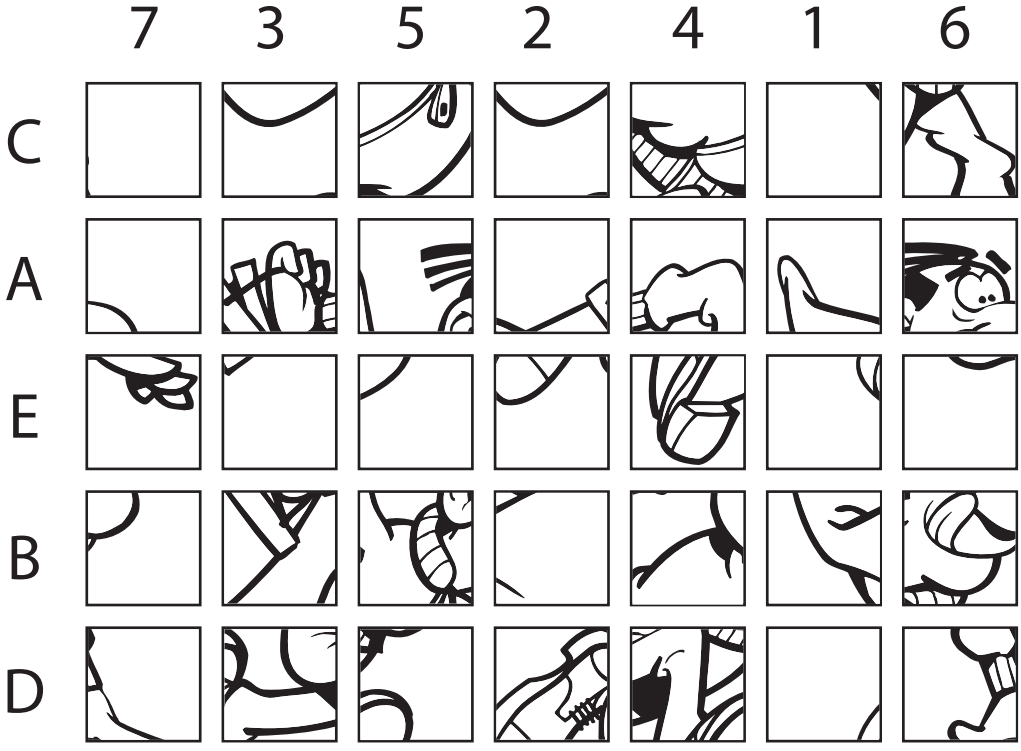

Cada cuadro del diagrama superior contiene una parte de un dibujo completo.
Cópialos tal como los ves en los cuadros del diagrama inferior.
Al terminar obtendrás un dibujo.

	1	2	3	4	5	6	7
A							
B							
C							
D							
E							

Dominó

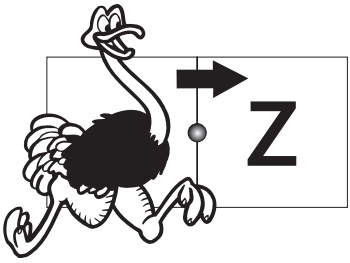

Averigua cuál de los objetos de abajo hay que colocar en cada mitad vacía de las fichas de dominó, sabiendo que su nombre debe empezar con la letra de la ficha que lo antecede y debe terminar con la letra de la ficha siguiente. Sigue la dirección que indica la flecha.

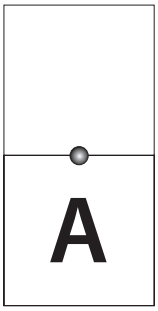

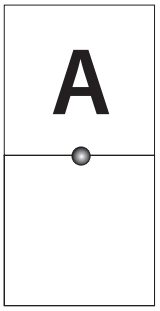

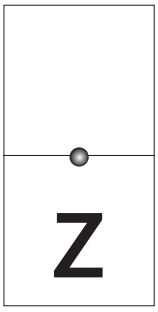

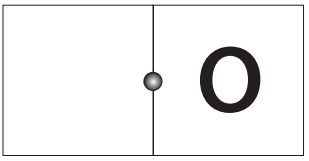

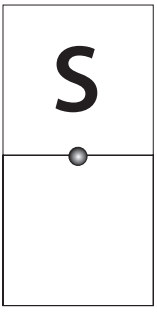

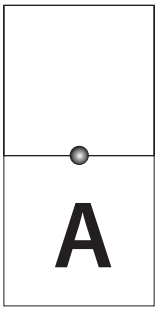

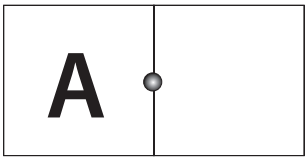

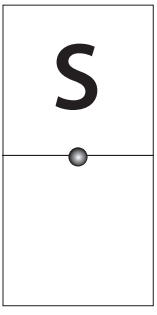

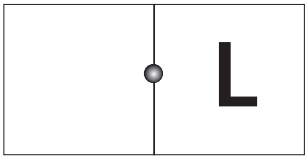

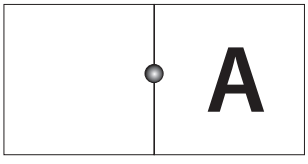

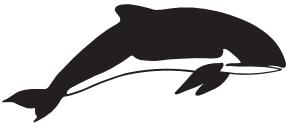

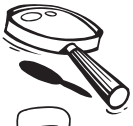

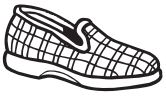

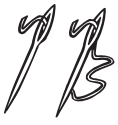

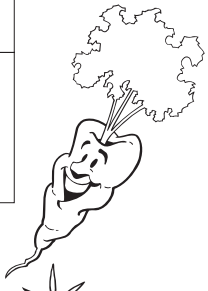

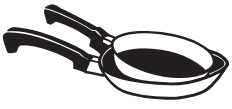

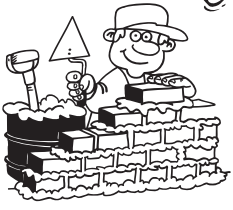

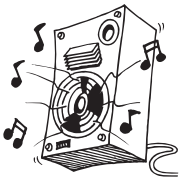

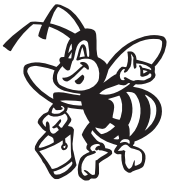

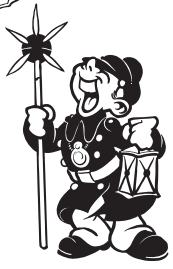